Matando Moscas

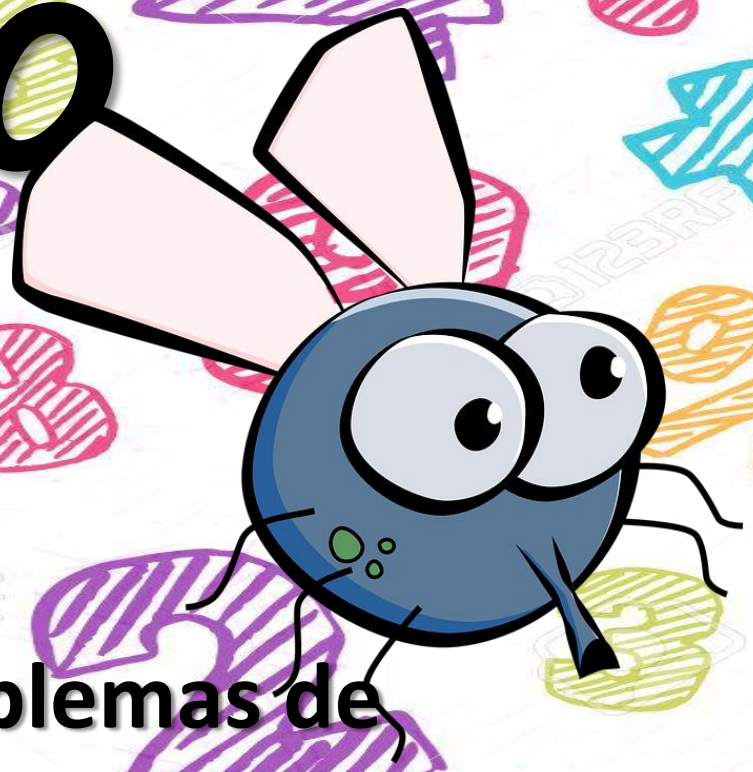

Aprendizaje Esperado: Resuelve problemas de multiplicación con números naturales menores que 10.

Instrucciones:

Lee con mucha atención cada problema planteado, y selecciona la respuesta dándole clic a la mosca que muestre el resultado correcto.

¡Éxito!

Carlos tiene 6 sobres de estampas, en cada sobre hay 3 estampas. ¿Cuántas estampas hay en total?

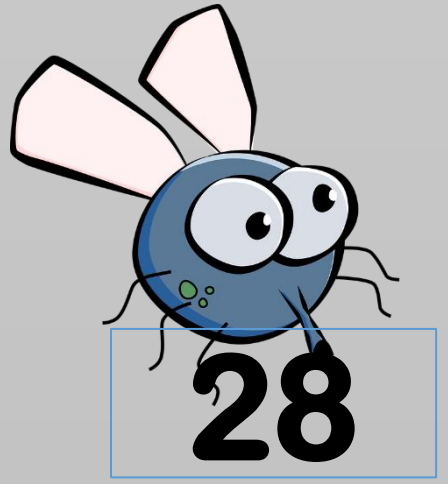

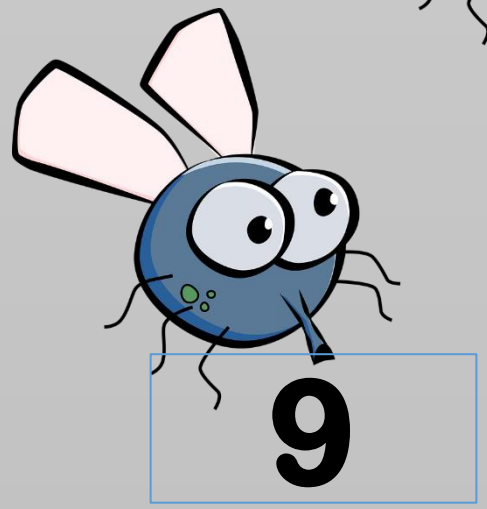

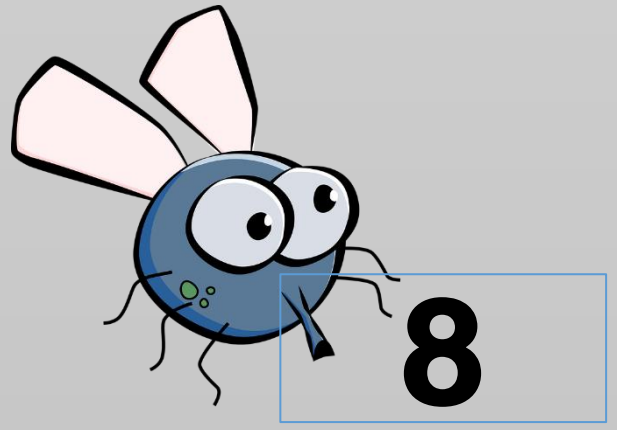

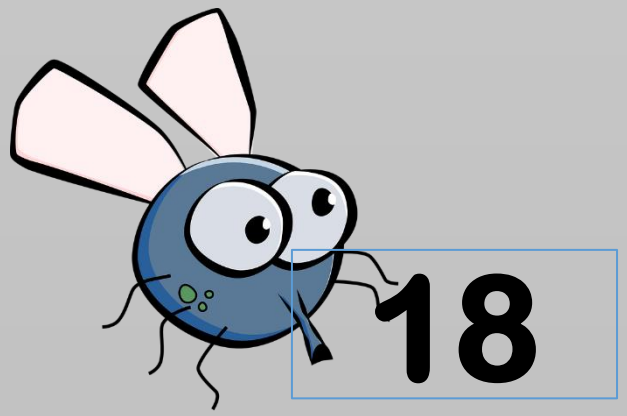

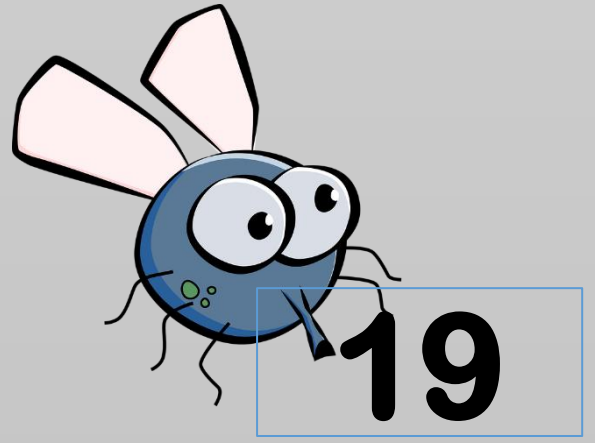

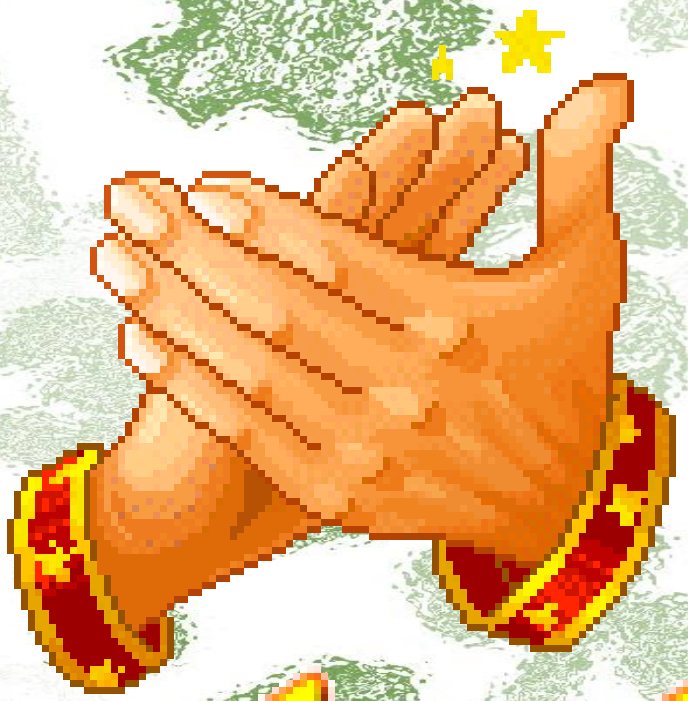

Bien hecho!

En una mesa hay 4 pencas de plátanos, en cada una hay 5. ¿Cuántos plátanos hay en total?

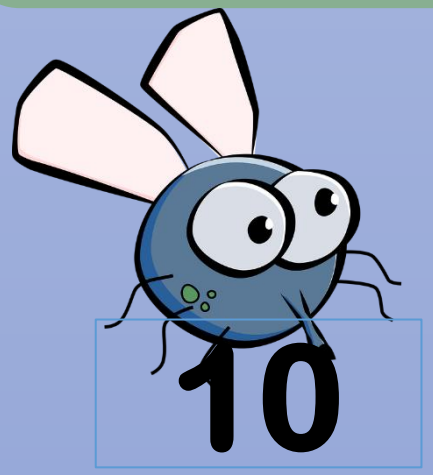

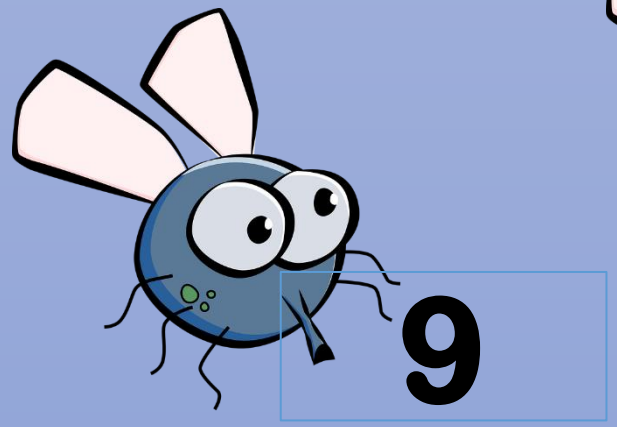

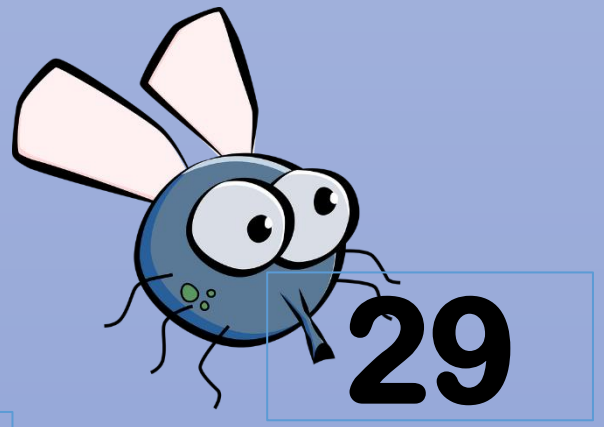

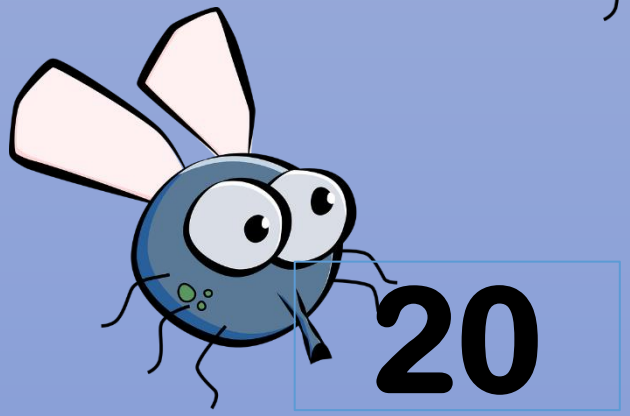

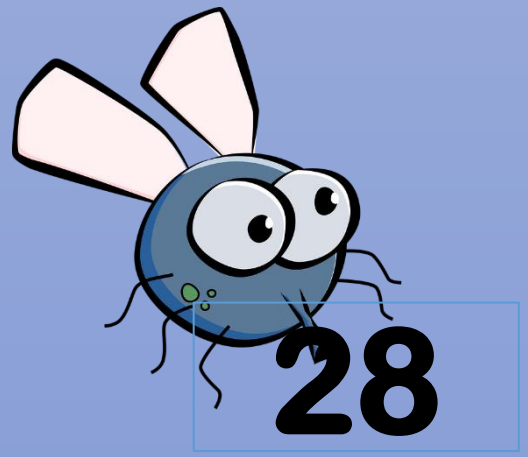

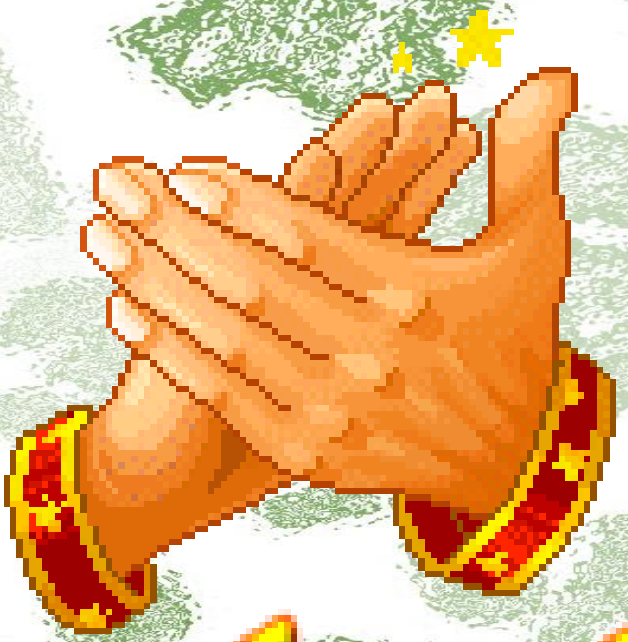

Bien hecho!

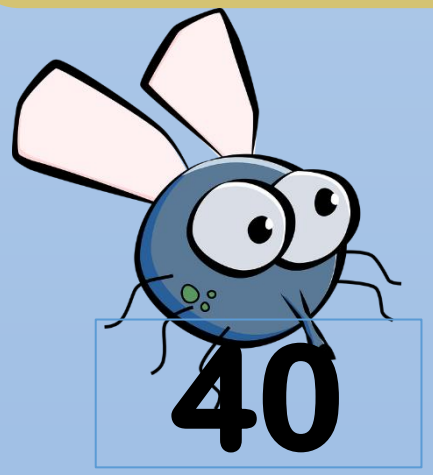

En un salón de clases hay 5 filas de niños con 6 niños en cada una. ¿Cuántos niños hay en total?

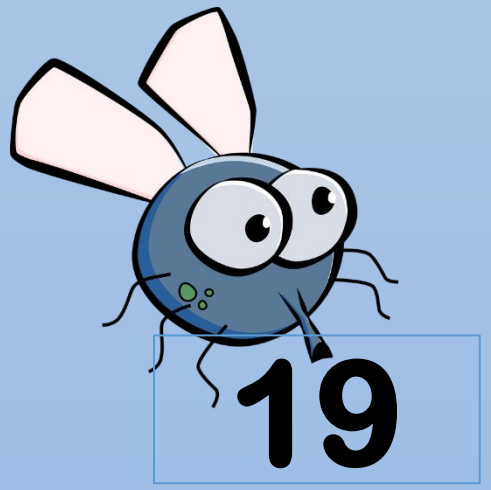

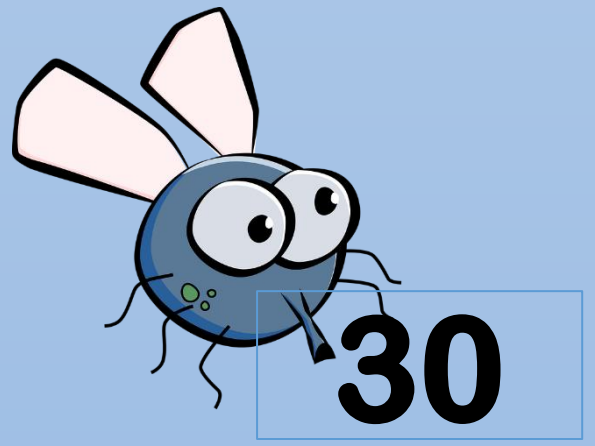

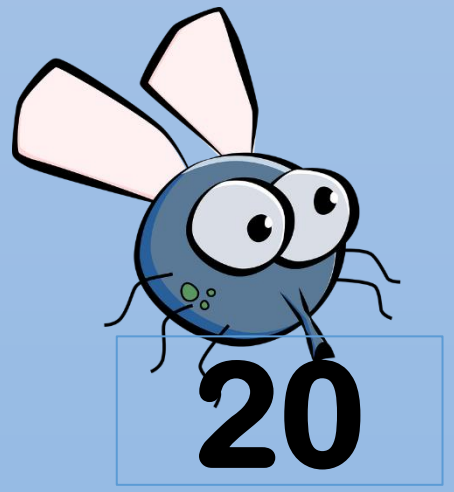

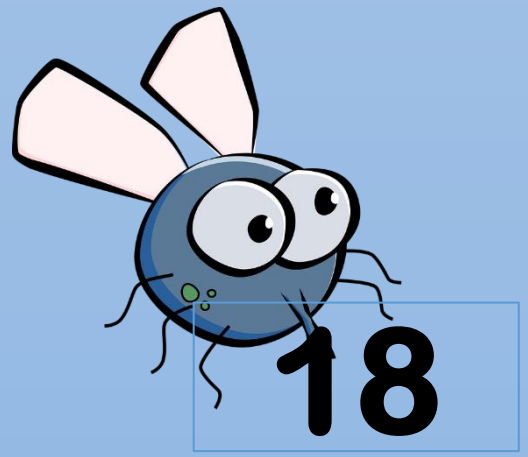

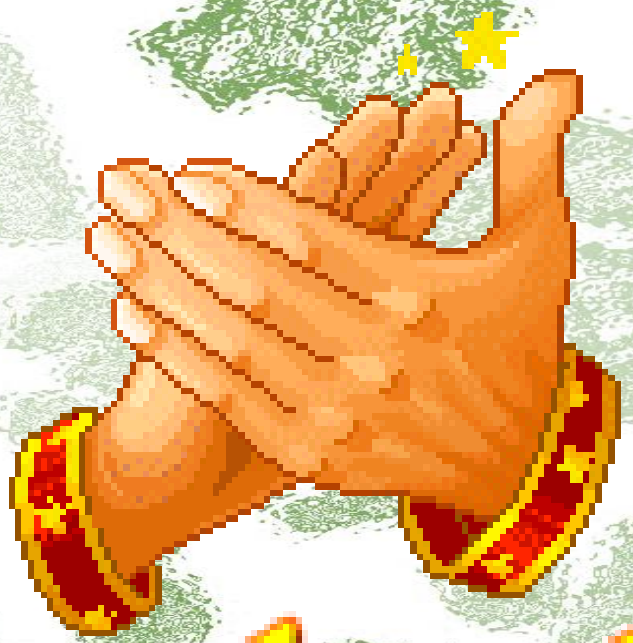

Bien hecho!

Luisa compró 8 paletas, cada una le costó 3 pesos. ¿Cuánto pagó en total?

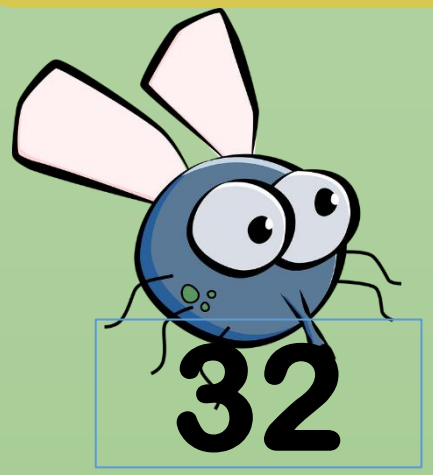

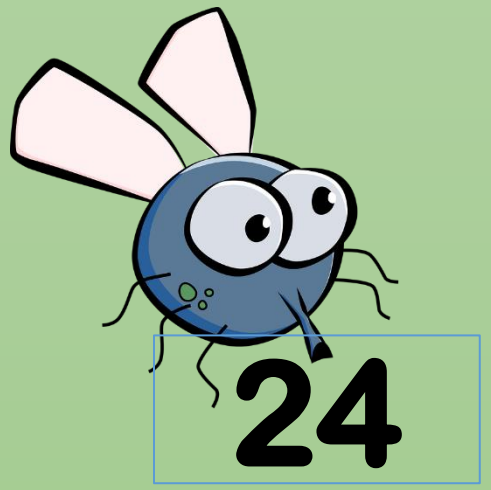

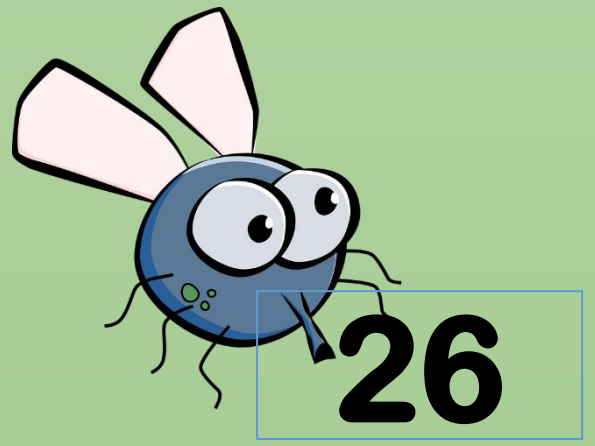

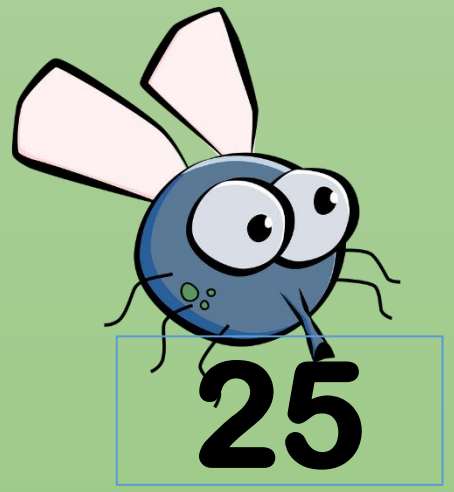

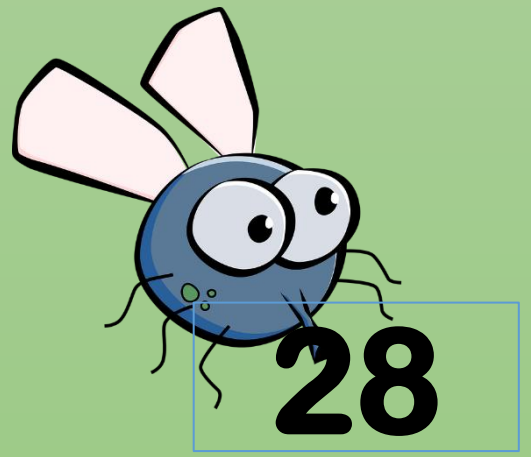

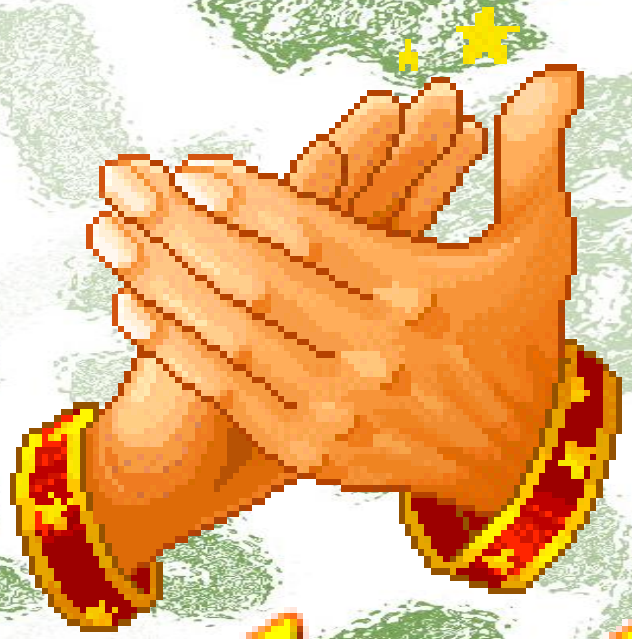

Bien hecho!

En una mesa hay 4 canastas con 7 piezas de pan en cada una. ¿Cuántas piezas de pan hay en total?

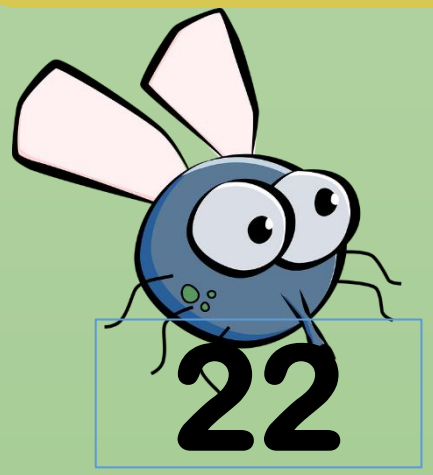

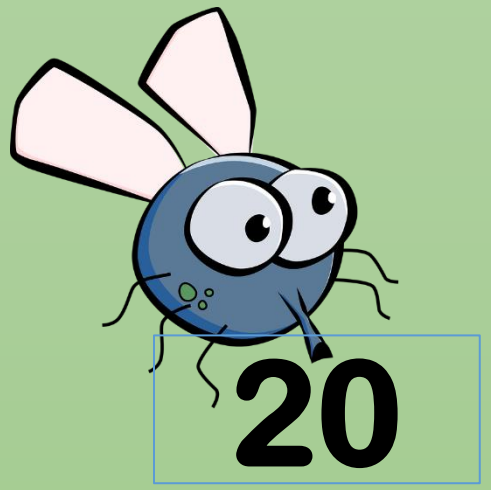

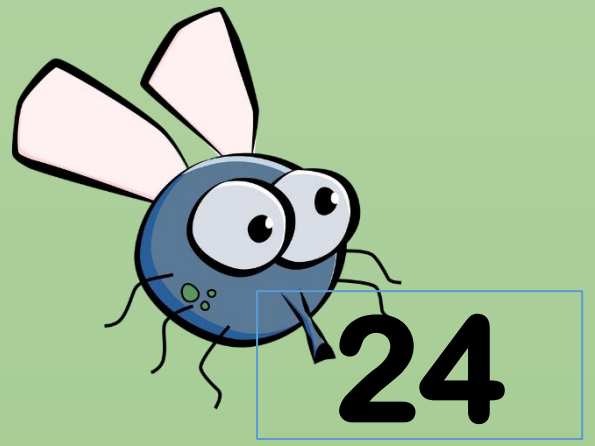

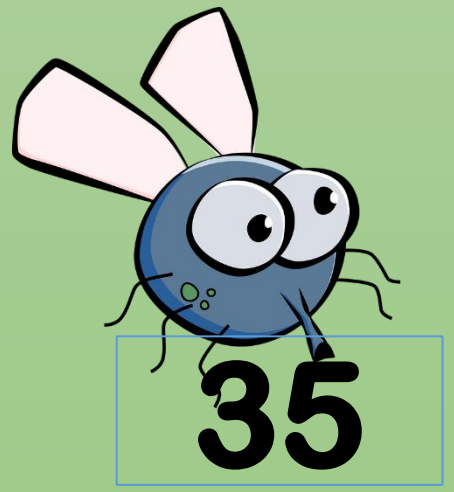

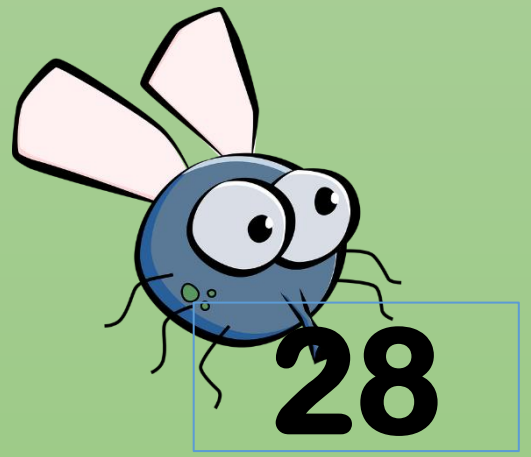

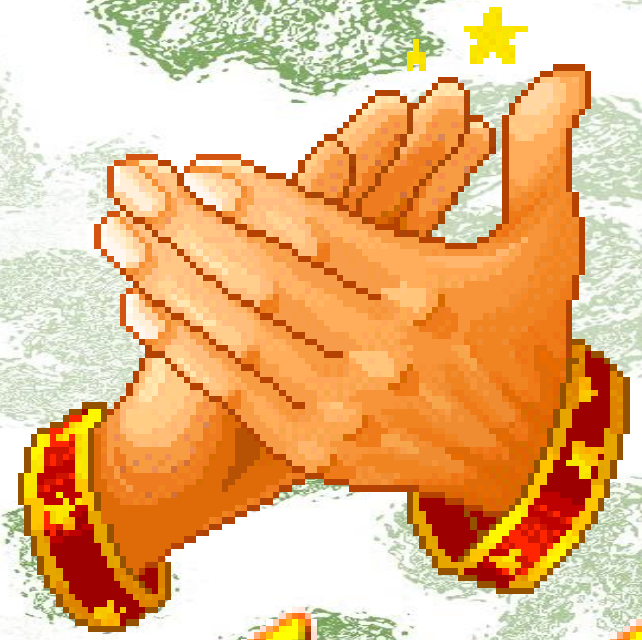

Bien hecho!

¡Hiciste un excelente trabajo!

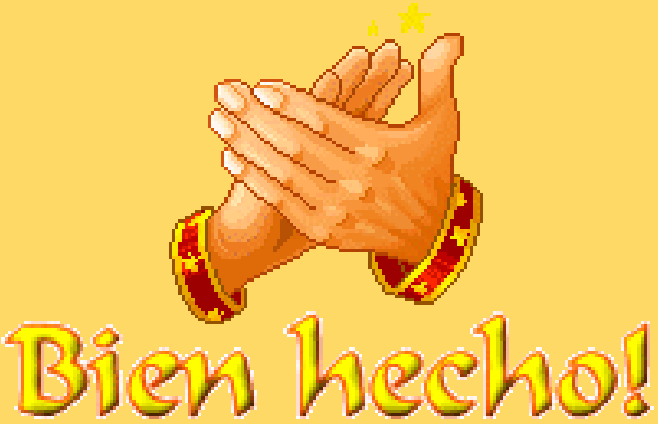

ELABORADO POR:

PROFRA. MARIA DE LOS ANGELES VALDES GALVAN

IMÁGENES DISPONIBLES EN:

https://images.app.goo.gl/29PibvU37ynRfm4J9

https://images.app.goo.gl/PHZijp3kwmGa7Uj38

https://images.app.goo.gl/ocMPKjp8oYDHzXD28